5-es szakkör

17. foglalkozás

1. Melyik az a legkisebb illetve legnagyobb pozitív egész szám, amelyben a számjegyek szorzata 100?

2. Egy ember egy festményt nézegetve ezt mondta magában: „Nincs se lány se fiútestvérem, de ennek az embernek az apja az én apám fia.” Kit ábrázol a kép?

3. 3 cm,5 cm,7 cm és 10 cm hosszúságú pálcikáink vannak, mindegyikből három darab. Hány háromszöget készíthetünk belőlük, ha minden háromszöghöz 3 pálcikát használhatunk föl?

4. Írj a számok közé +,-, · (összeadás, kivonás, szorzás) jeleket úgy, hogy igaz legyen az egyenlőség! Zárójeleket ne használj!

6 3 4 2 6 = 10

7 3 2 5 7 = 11

5 5 2 5 3 = 12

5. Mennyi lesz a maradék, ha az $1\cdot2\cdot3\cdot4\cdot5\cdot6\cdot7\cdot8\cdot9\cdot10\cdot11\cdot12\cdot13\cdot14 + 2020$ számot elosztjuk 84-gyel?

6. Mennyi az x értéke, ha $x-(x-(x-(x-(x-1)))) = 1$?

7. Egy kocka három lapátlóját berajzoltuk az ábra szerint. Karikázd be az alatta levő ábrák közül azoknak a betűjelét, amelyek lehetnek ennek a kockának a testhálói! Húzd át azoknak a betűjelét, amelyek nem lehetnek ennek a kockának a testhálói!

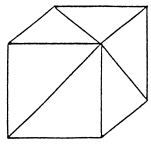

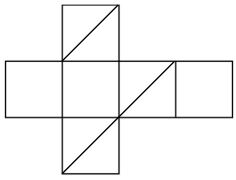

a)

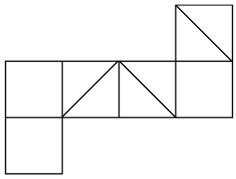

b)

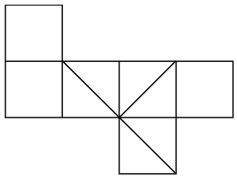

c)

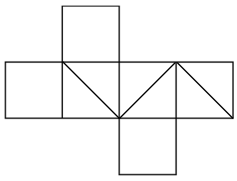

d)

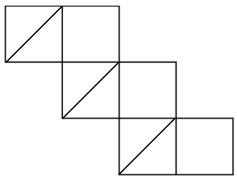

e)

8. Egy 8 x 8-as sakktábla minden mezőjére ráírtunk egy számot, mindegyikre különbözőt. Nevezzünk egy mezőt érdekesnek, ha oszlopában őrá írtuk a legnagyobb számot, sorában pedig a legkisebbet. Lefeljebb hány érdekes mező lehet a sakktáblán?